Karty pracy do zadania 3 - rozdział VI FUNKCJE DLA ZESPOŁÓW

Zbuduj konstrukcję na podstawie zdjęcia i wskaż, w których miejscach znajduje się dokładnie ta sama sekwencja. Zamień ją na funkcję.

VI.3.1

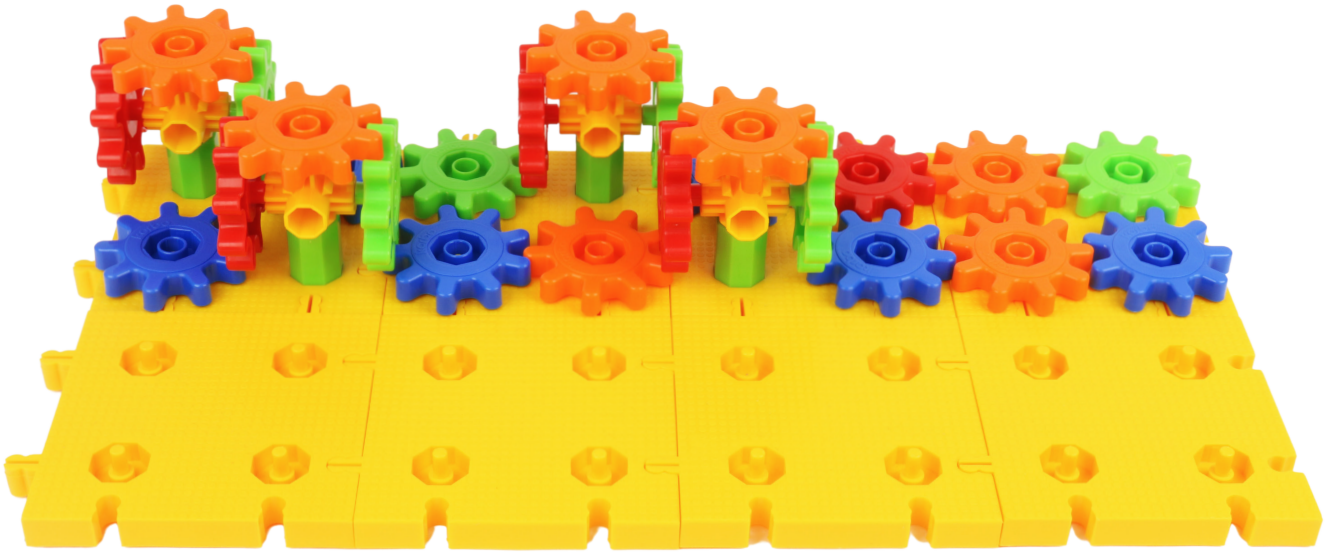

Zbuduj konstrukcję na podstawie zdjęcia i wskaż, w których miejscach znajduje się dokładnie ta sama sekwencja. Zamień ją na funkcję.

VI.3.2

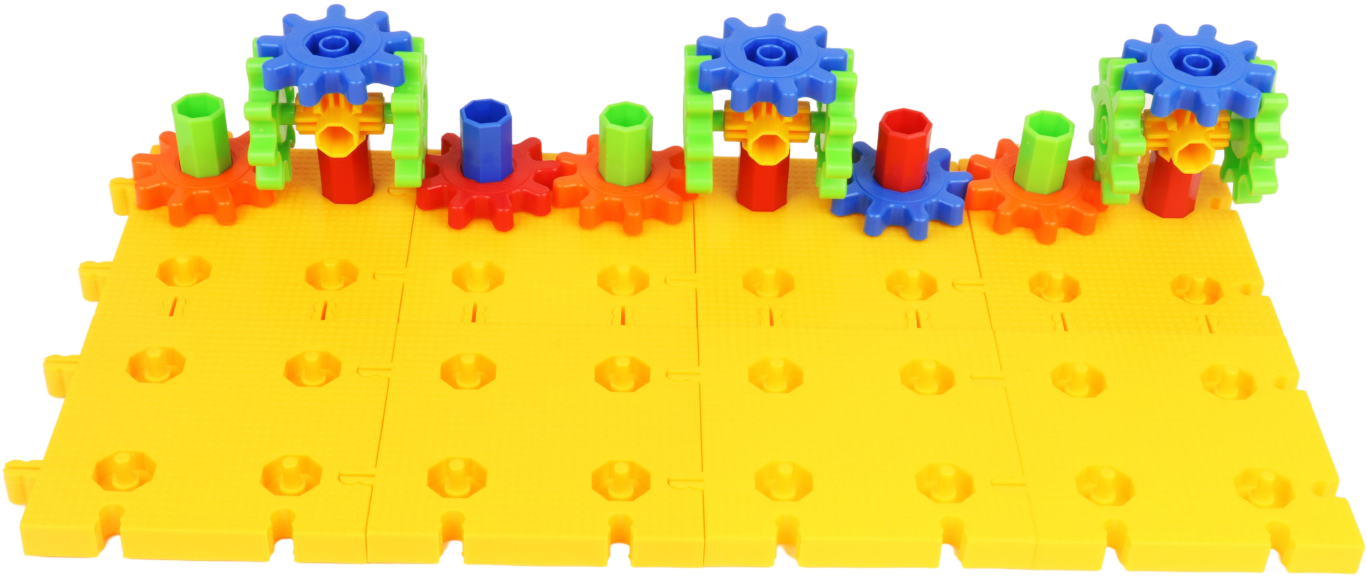

Zbuduj konstrukcję na podstawie zdjęcia i wskaż, w których miejscach znajduje się dokładnie ta sama sekwencja. Zamień ją na funkcję.

VI.3.3

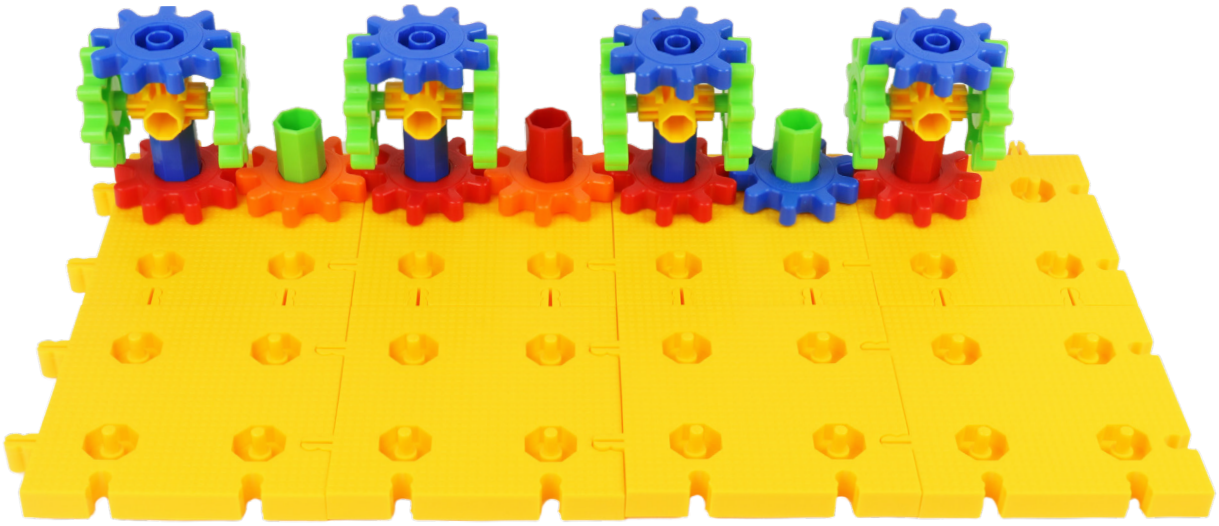

Zbuduj konstrukcję na podstawie zdjęcia i wskaż, w których miejscach znajduje się dokładnie ta sama sekwencja. Zamień ją na funkcję.

VI.3.4

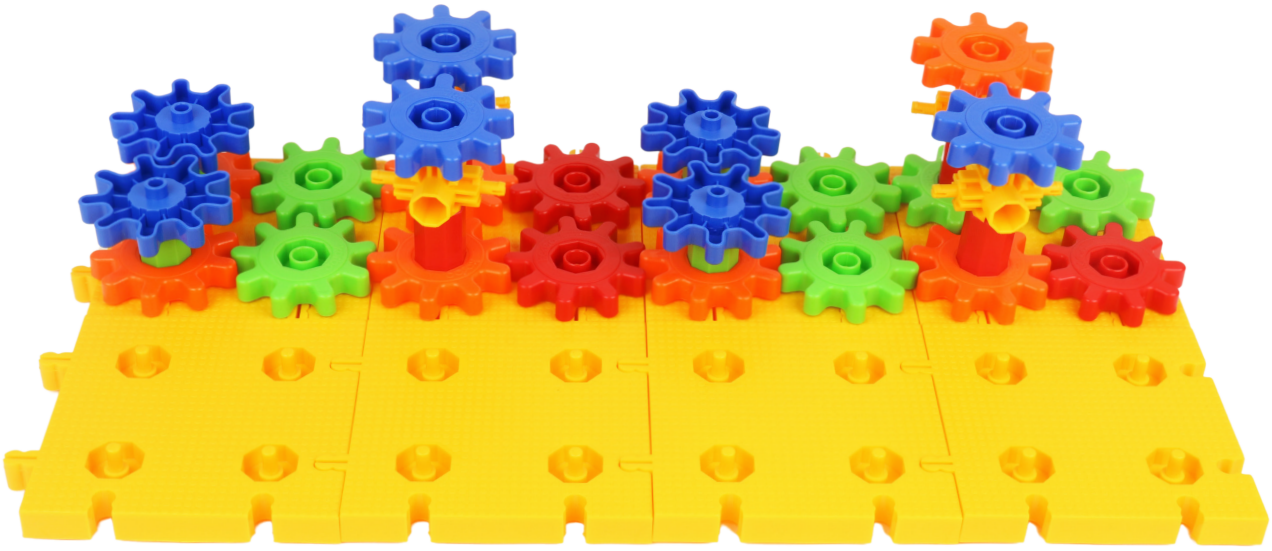

Zbuduj konstrukcję na podstawie zdjęcia i wskaż, w których miejscach znajduje się dokładnie ta sama sekwencja. Zamień ją na funkcję.

ODPOWIEDZI - Karty pracy do zadania 3 - rozdział VI

VI.3.1

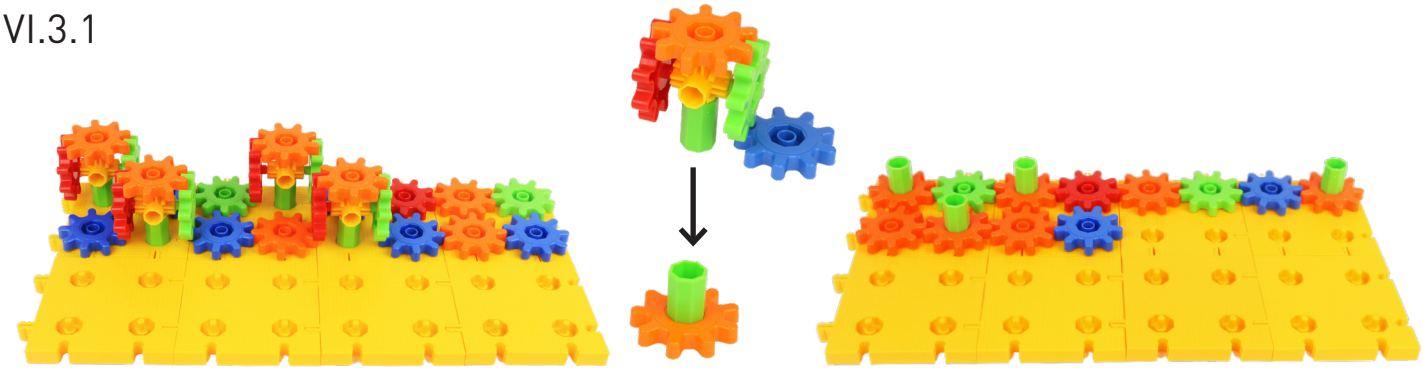

VI.3.2

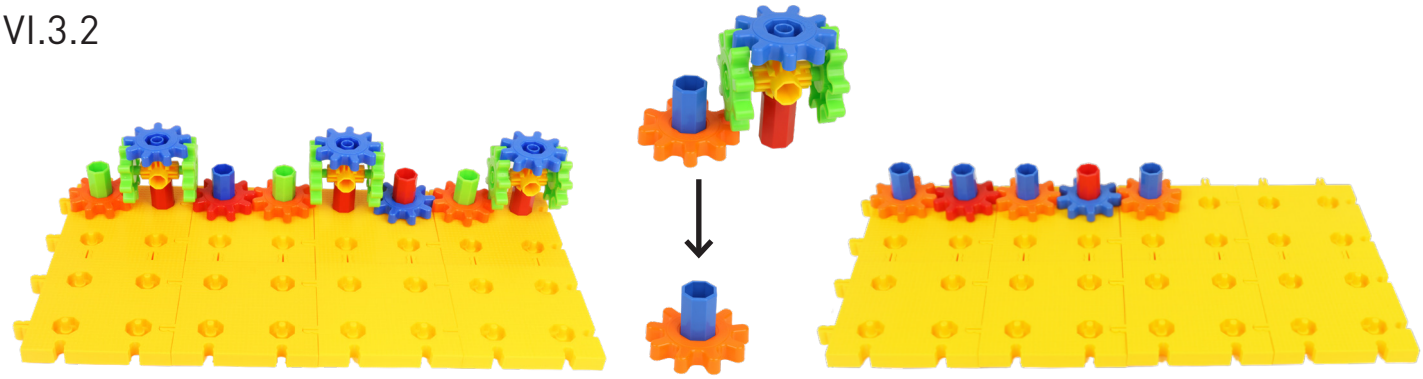

VI.3.3

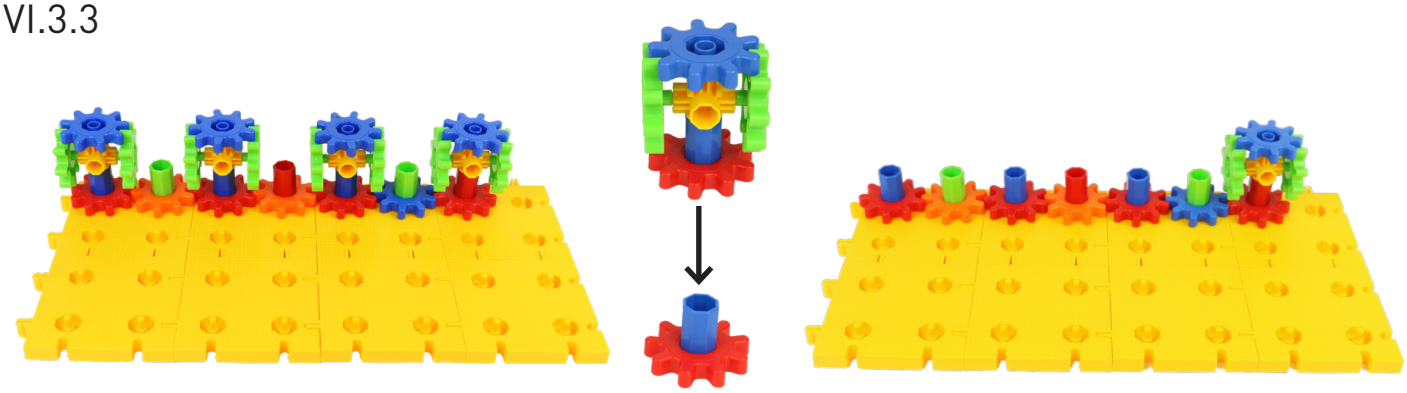

VI.3.4

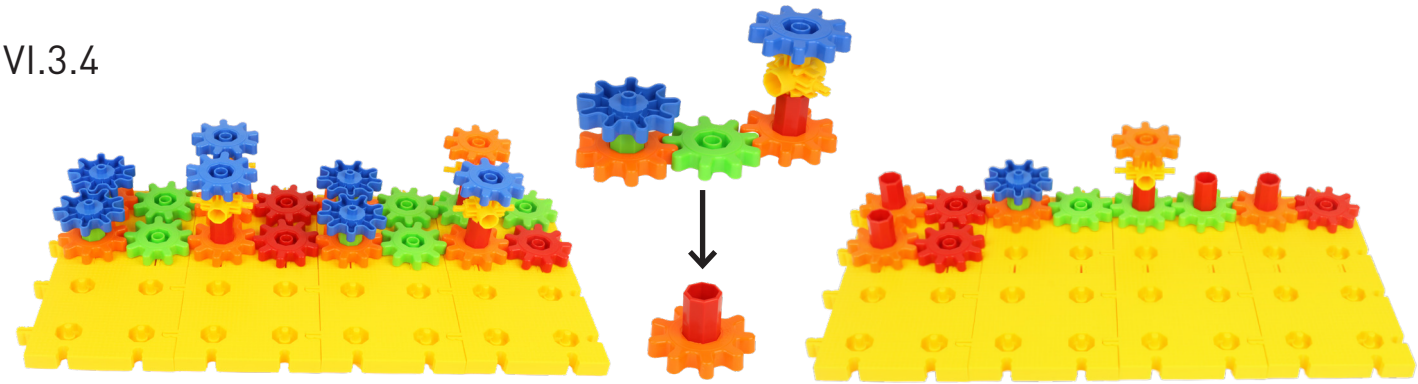